PRUEBA DE EVALUACIÓN INICIAL DE DIAGNÓSTICO

COMPETENCIA MATEMÁTICA

JUNTA DE ANDALUCIA
CONSEJERÍA DE EDUCACIÓN

CEP Jerez

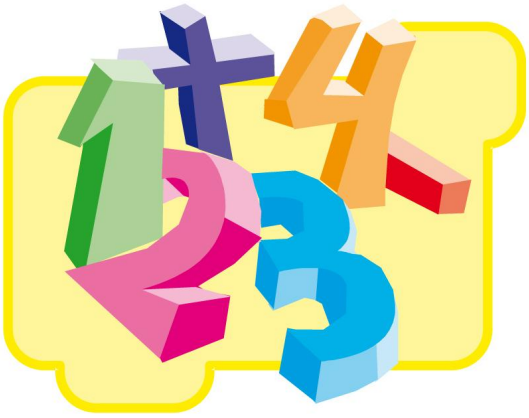

1º Primaria

CALIFICACIÓN

TOTAL: .....

CURSO ESCOLAR: _____

Nombre del alumno/a _____

Tutor/a _____

Fecha _____ **Número Orden** _____

Colegio _____

Localidad: _____

PRUEBA DE MADUREZ DE LOS PRERREQUISITOS Y HABILIDADES PARA EL APRENDIZAJE MATEMÁTICO

NOTA: LAS ACTIVIDADES MARCADAS CON (G) SE PUEDEN REALIZAR EN GRAN GRUPO, MIENTRAS QUE LAS MARCADAS CON (I) SE DEBEN COMPLETAR DE MANERA INDIVIDUAL.

1º.- (G) SERIACIONES. Colorear los círculos en el orden siguiente que aparecen. (Se da por válido cuando sólo señalen el color, ¡NO HACE FALTA QUE ESTÉ COLOREADO ENTERO.)

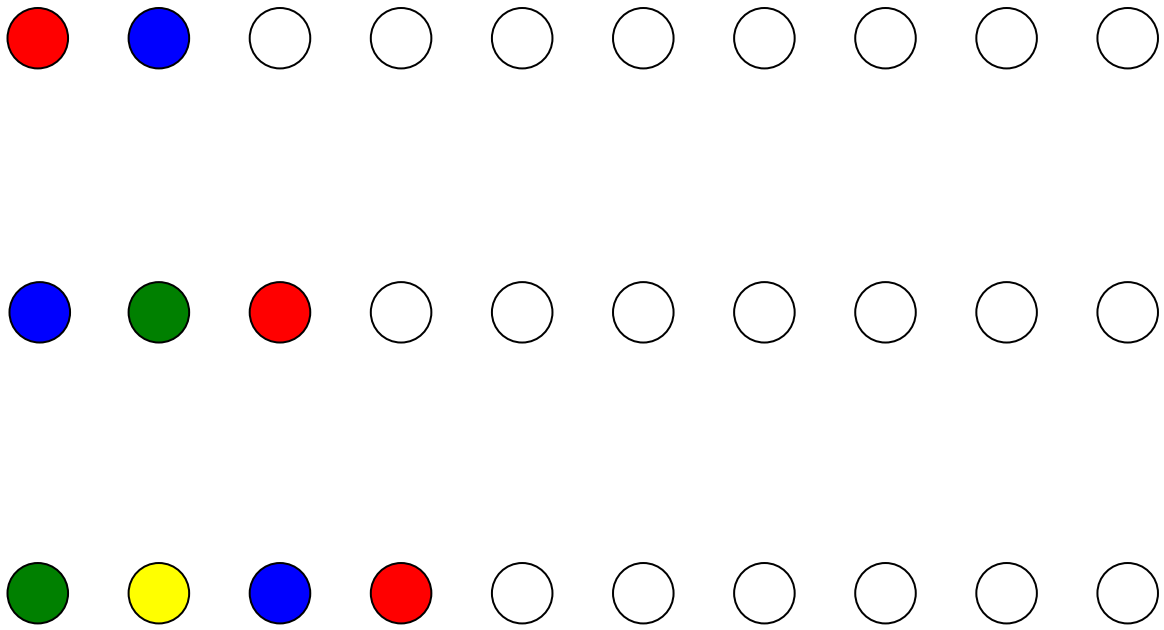

2º.- (G) ESTRUCTURACIÓN ESPACIAL: "Copia las figuras debajo de cada una"

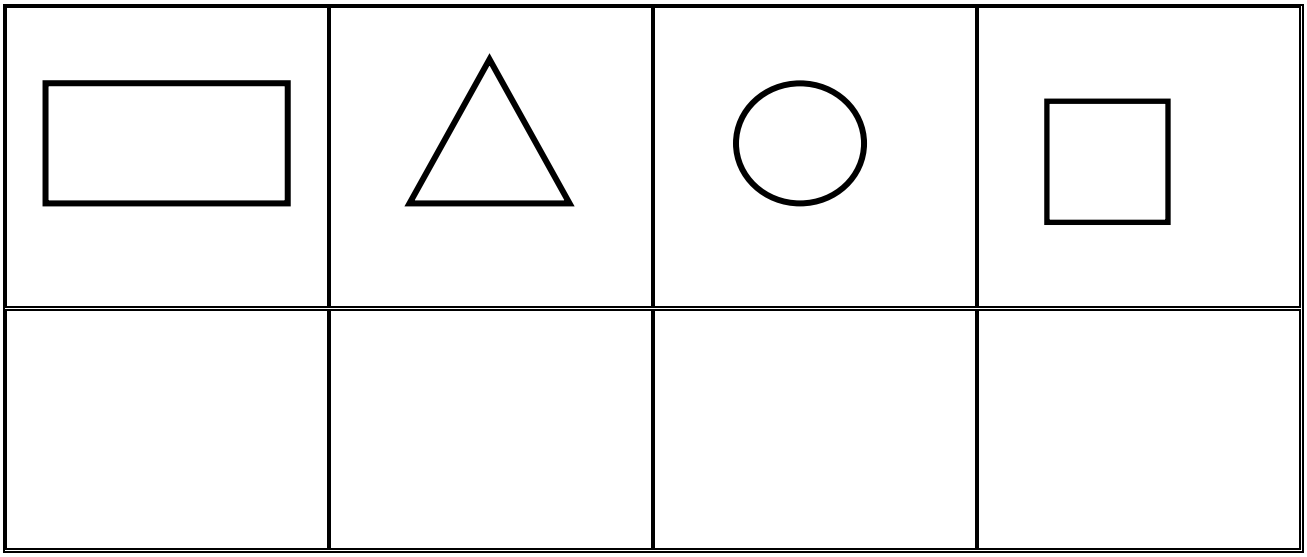

3º.- (G) DICTADO de números del 0 al 9 de manera desordenada:

_____

_____

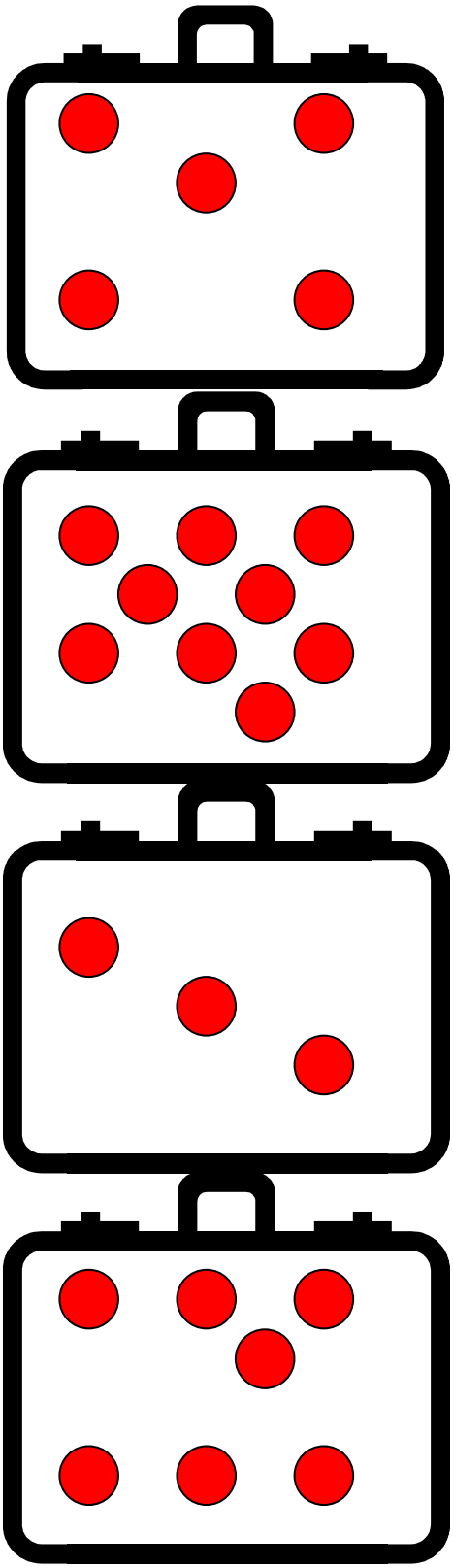

4º.- (G) Unir con líneas cada grupo con su número correspondiente:

3

5

7

9

5º.- (G) CÁLCULO:

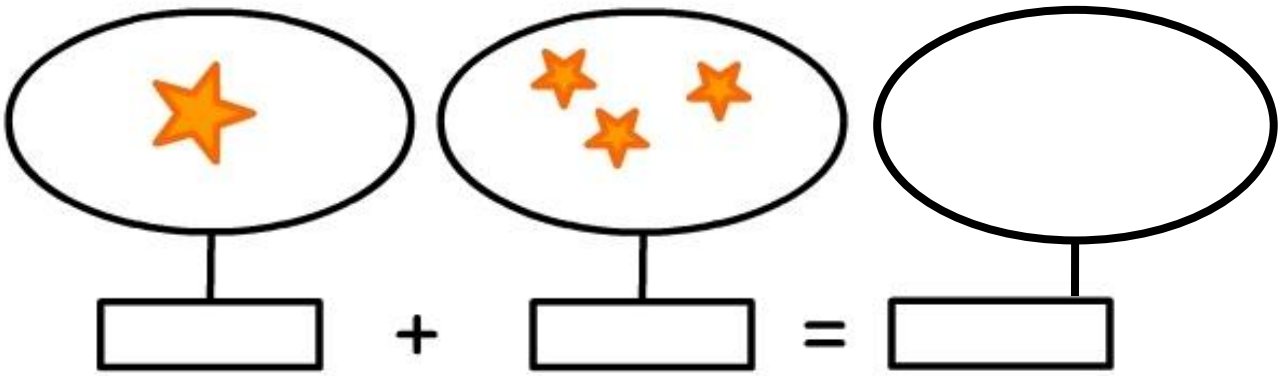

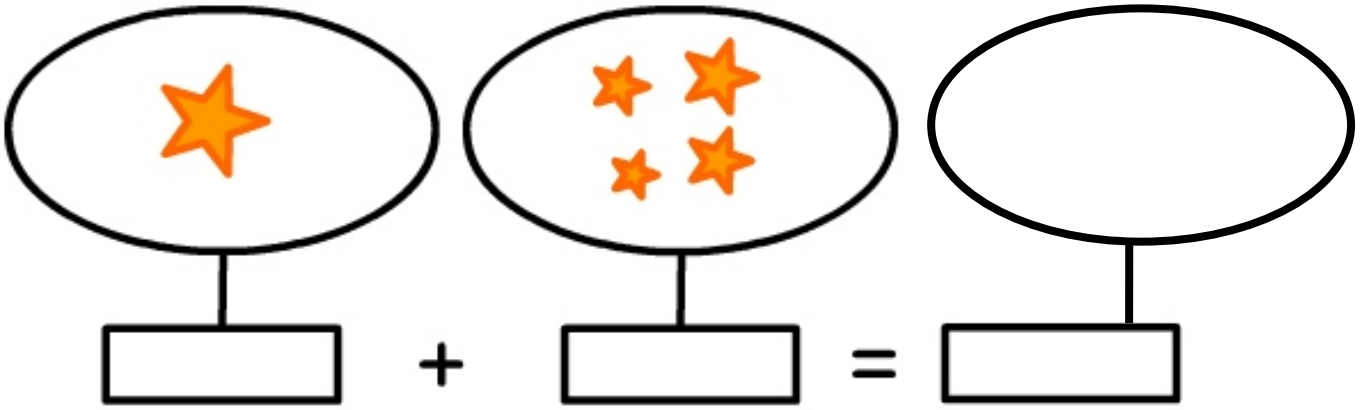

6º (I) Motricidad manual:

- "Recorta con las tijeras las figuras de la actividad 10º (SECUENCIA TEMPORAL) de la prueba de matemáticas".

7º.- (I) RECONOCE los bloques lógicos por el tamaño (Grande y Pequeño) y por la forma (Triángulo, Rectángulo. Cuadrado y Círculo).

Cuadrado grande	☐	Cuadrado pequeño	☐
Rectángulo grande	☐	Rectángulo pequeño	☐
Círculo grande	☐	Círculo pequeño	☐
Triángulo grande	☐	Triángulo pequeño	☐

8º.- (I) Lee correctamente los siguientes números:

0 – 2 – 5 – 8 – 9 – 6 – 3 – 4 – 7 – 1

9º.- (I) CONCEPTOS:

A) Cuenta los plátanos que hay en el **primer** rectángulo, después rodea el rectángulo donde hay **menos** plátanos y tacha el rectángulo donde haya **más** cantidad.

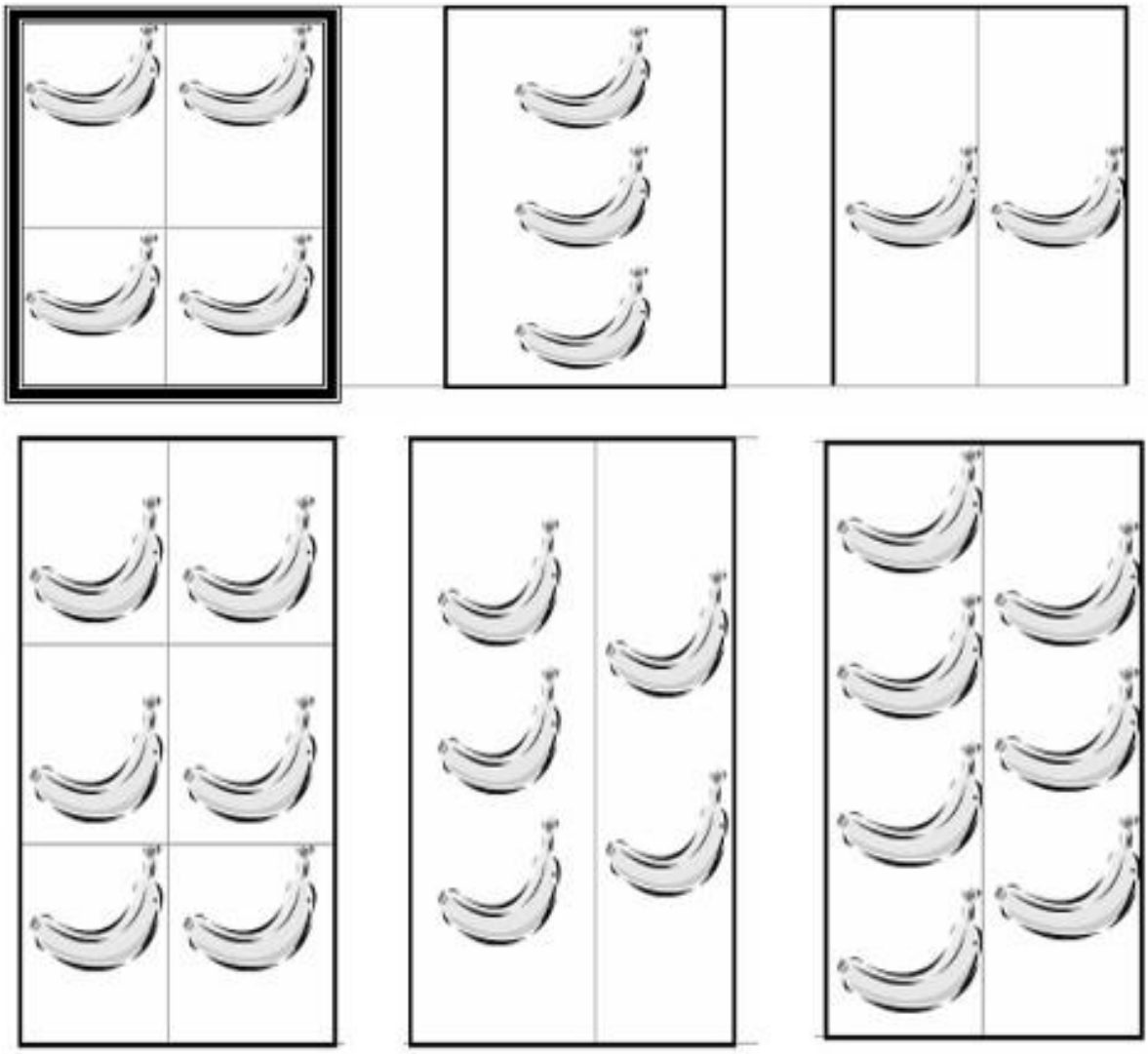

B) Rodea donde haya **muchas** flores y tacha donde haya **pocas**.

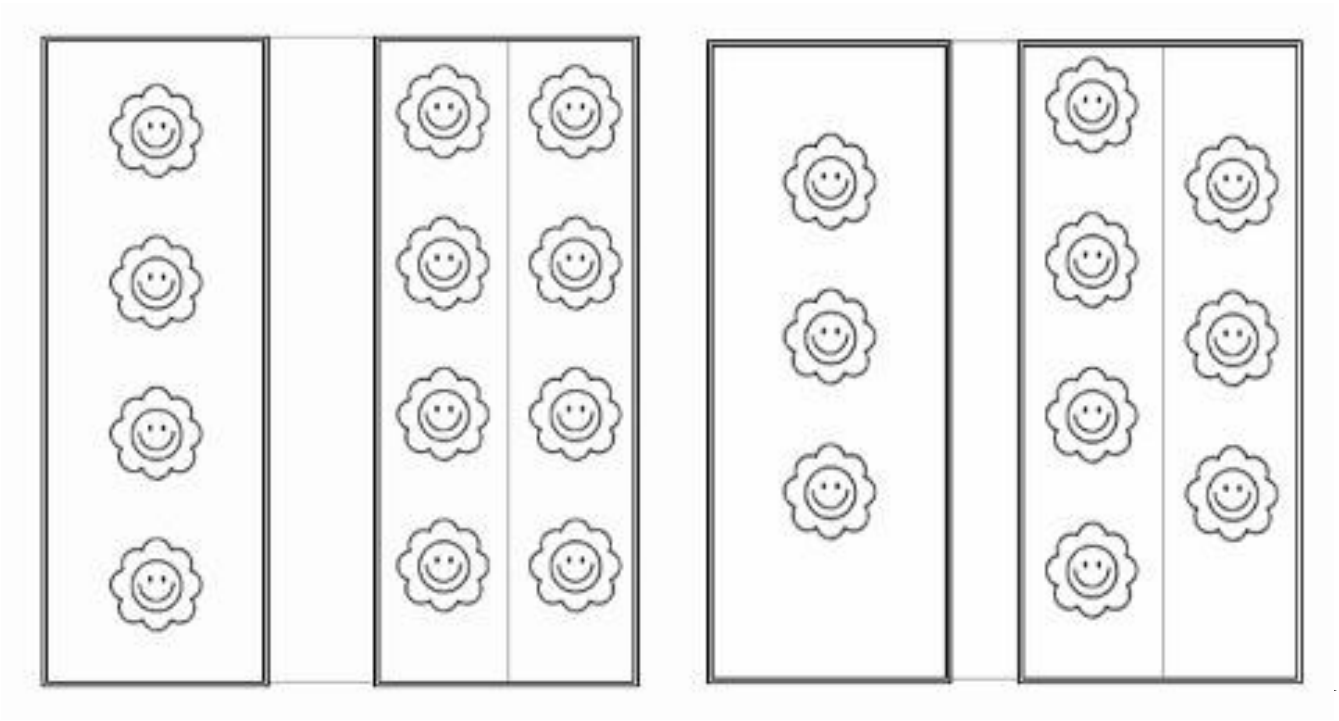

C) Dibuja primero un árbol y después un nido **arriba** y dos caracoles **abajo** .

D) Colorea de ***amarillo*** el pollito que está **delante** del huevo y de ***naranja*** el que está **detrás**

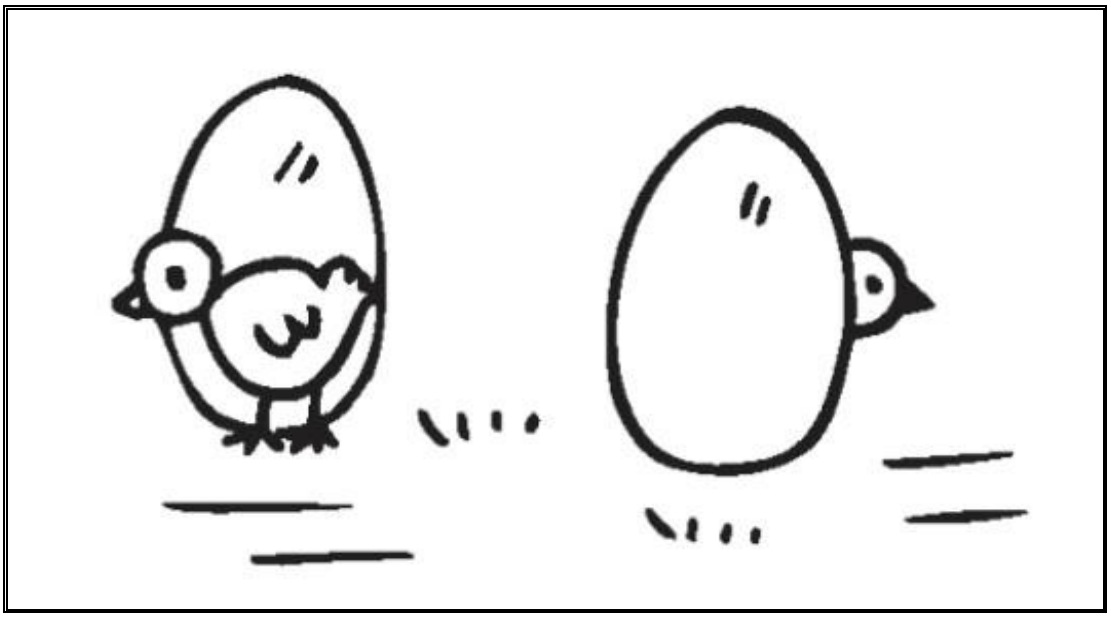

E) Dibuja **dentro** de la pecera dos peces y **fuera** de la jaula un pajarito

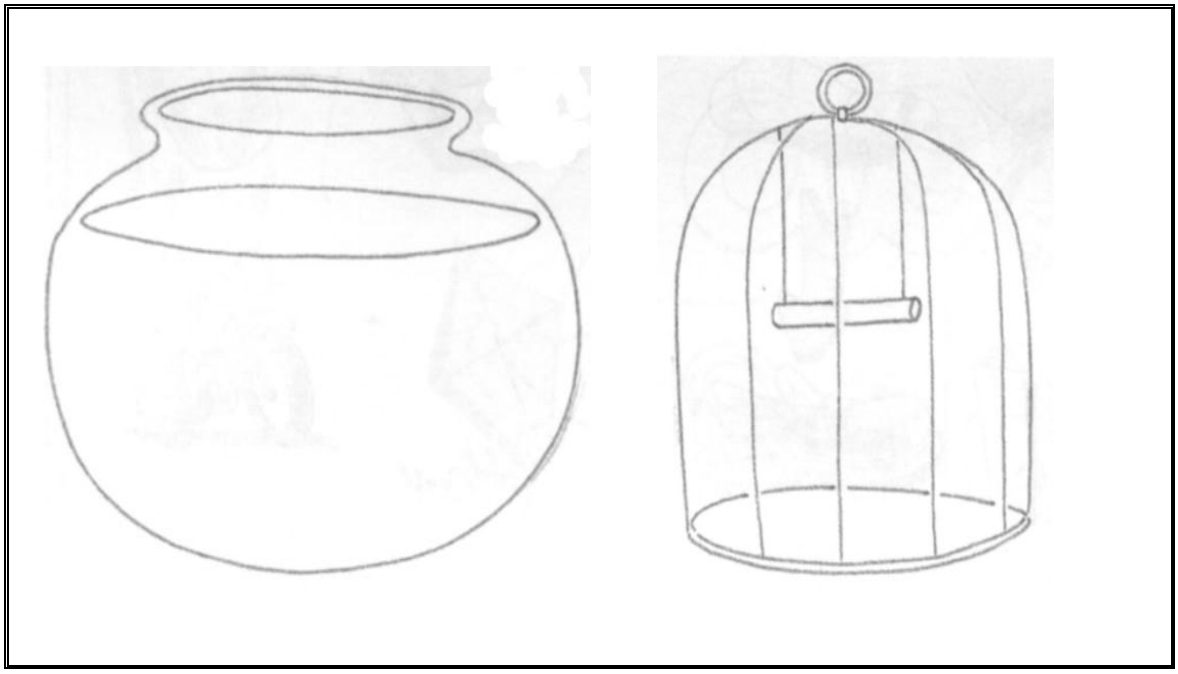

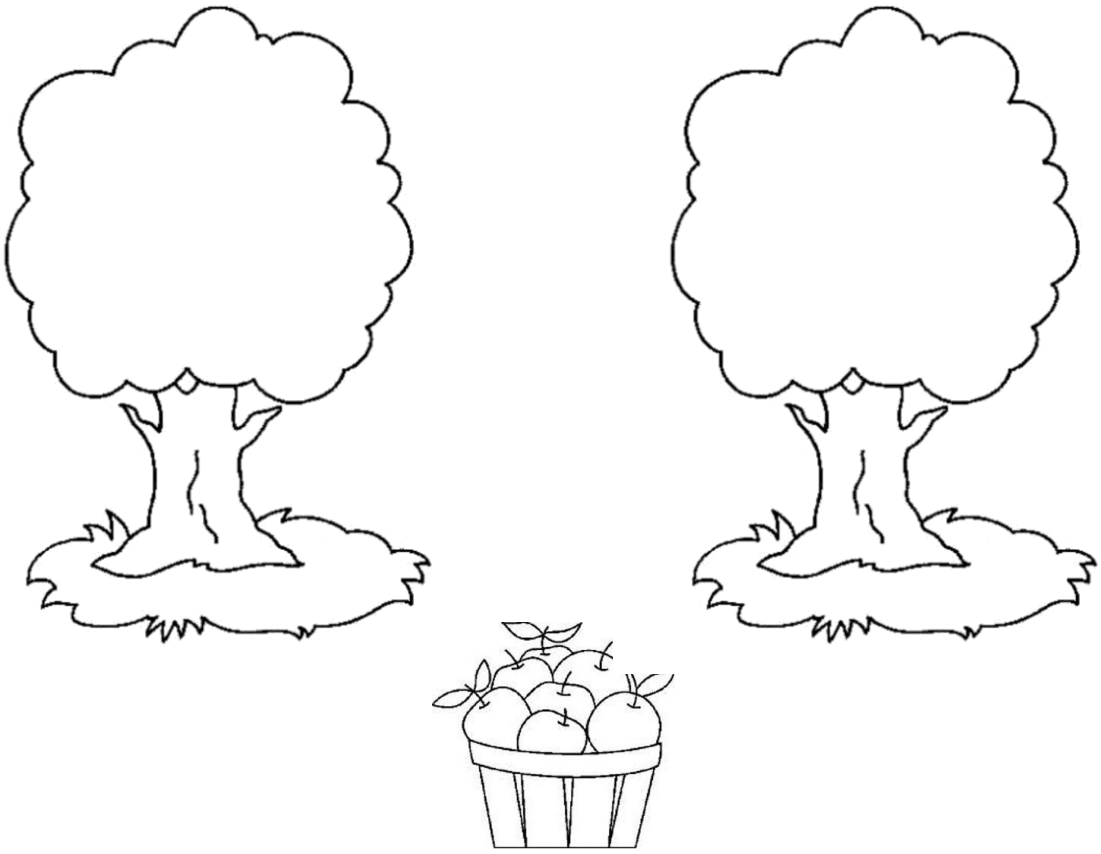

F) Dibuja en un árbol **todas** las manzanas del cesto y coloréalas y en el otro árbol no dibujes **ninguna** manzana.

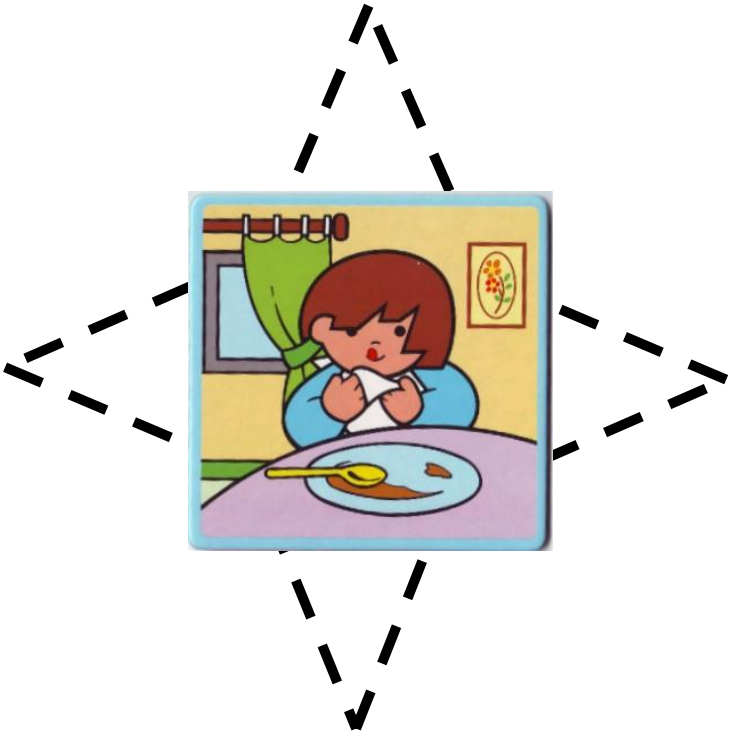

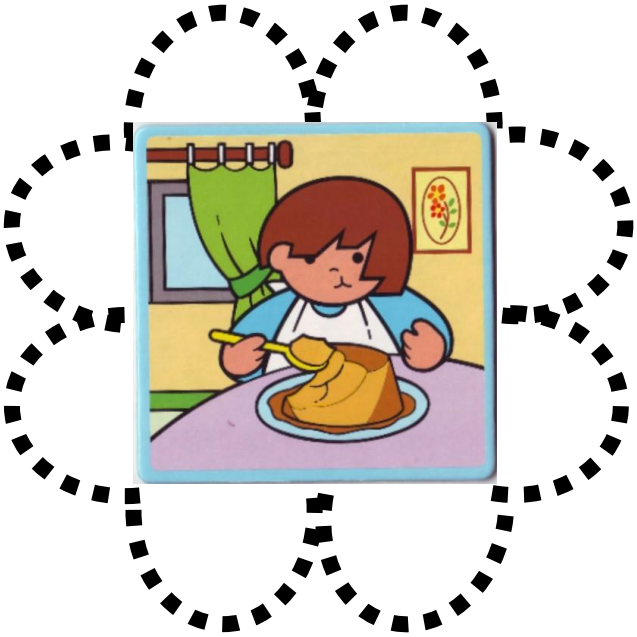

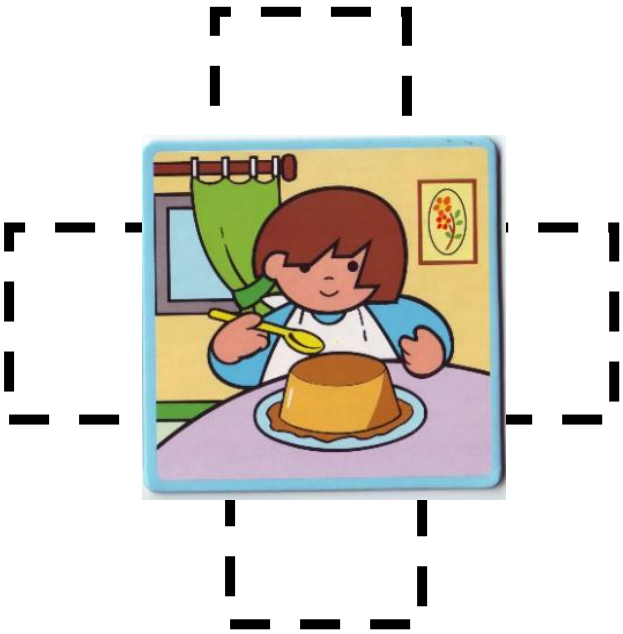

10º.- (I) ESTRUCTURACIÓN ESPACIO-TEMPORAL: SECUENCIA "Recorta y pega las imágenes en el orden correcto."

1º	2º	3º

ESTA PAGINA HAY QUE FOTOCOPIARLA INDIVIDUALMENTE PARA POSIBILITAR EL RECORTADO DE LAS FIGURAS